VERIFICA STORIA

Scrivi il nome delle stagioni.

- Inizia il 21 marzo e finisce il 21 giugno: è .....
- Inizia il 21 giugno e finisce il 23 settembre: è .....
- Inizia il 23 settembre e finisce il 21 dicembre: è .....
- Inizia il 21 dicembre e finisce il 21 marzo è: .....

Inserisci nei riquadri i nomi delle stagioni e scrivi i mesi corrispondenti.

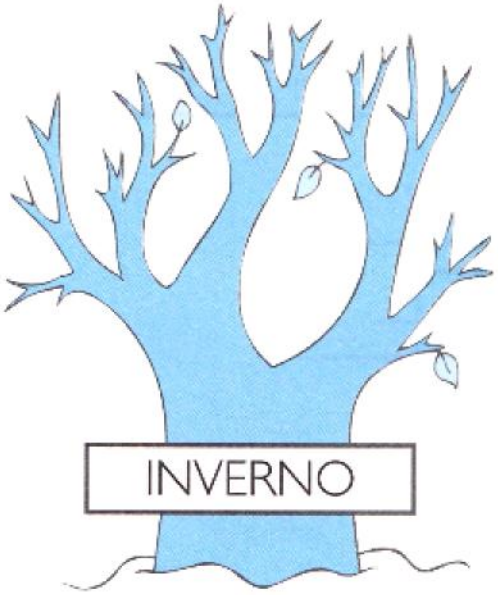

gennaio - febbraio - marzo

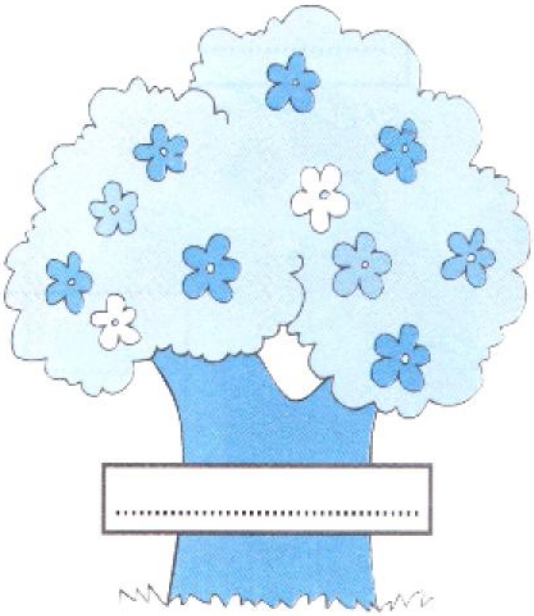

.....

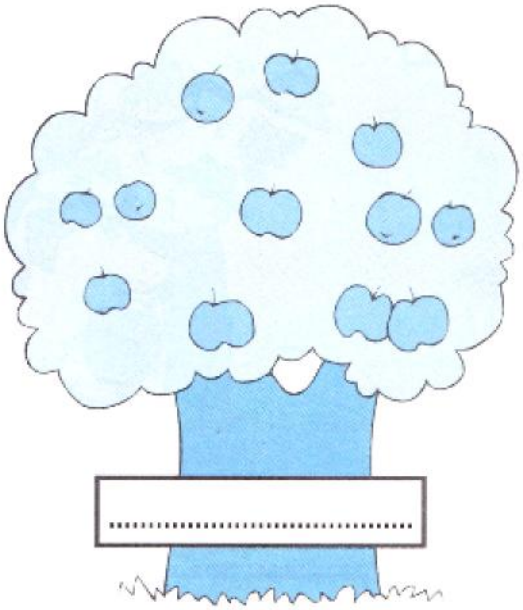

.....

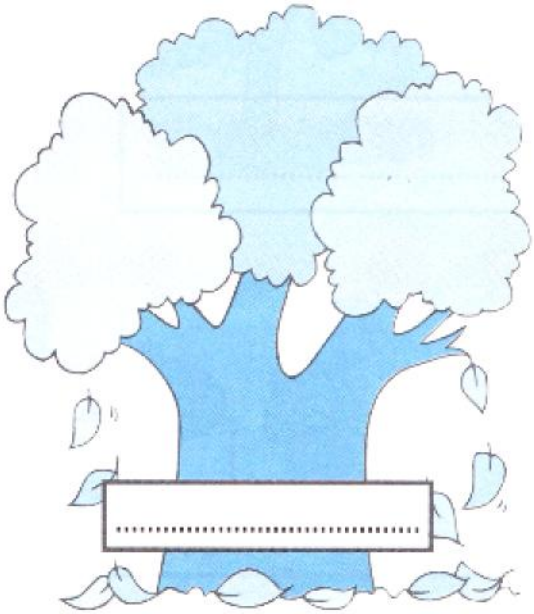

.....

ALUNNO _____ DATA _____ CLASSE _____ VALUTAZIONE _____

©lamaestraenza.altervista.org